BELAJAR ERA DIGITAL

Nama Lengkap :

.....

Kelas :

.....

Menentukan Pecahan

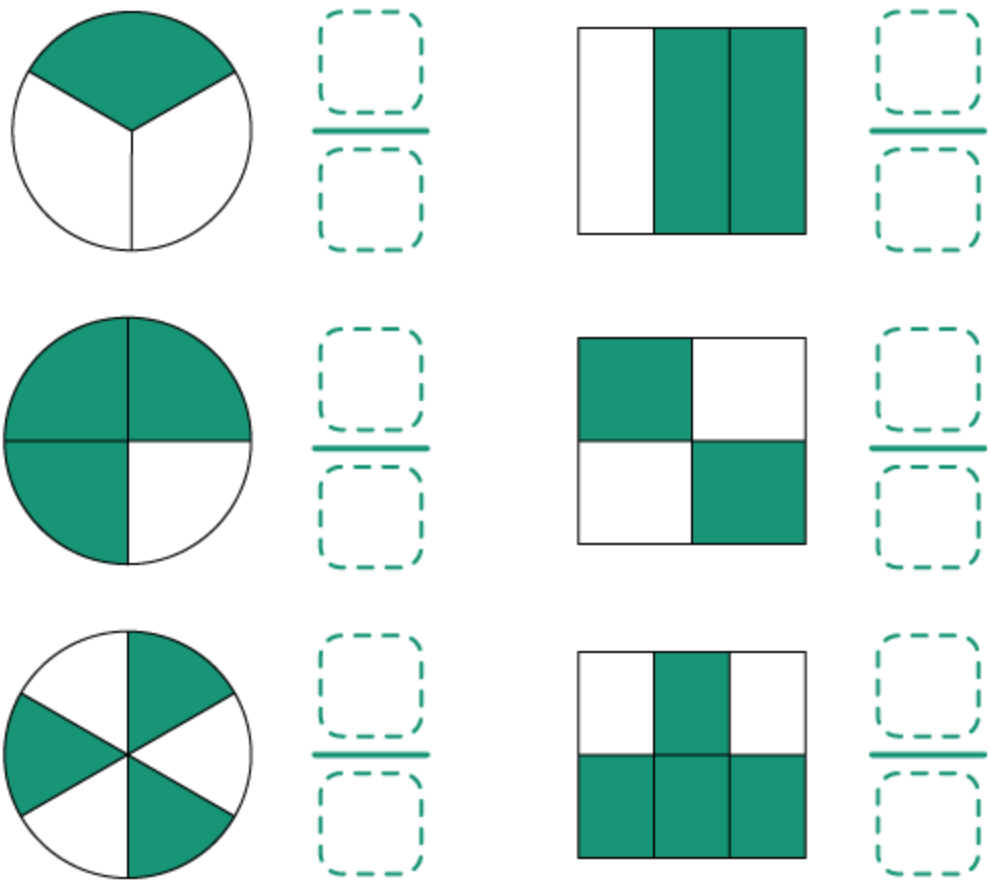

Tentukan nilai pecahan dari gambar di bawah ini
Tulis nilai pecahan pada kotak yang telah disediakan