K15E06

**1** On découpe ce rectangle 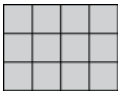 en deux morceaux. L'un des morceaux est 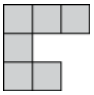

Quel est l'autre morceau ?

A) 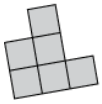

B) 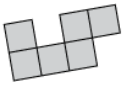

C) 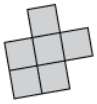

D) 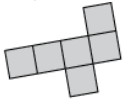

E) 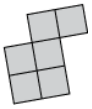

K02E07

**2** Le cœur humain bat approximativement 70 fois par minute. Combien de fois bat-il, environ, en une heure ?

A) 42 000 B) 7 000 C) 4 200 D) 700 E) 420

K00E18

**3** Pendant que Cathy mange deux portions de glace, Susan en mange trois. Elles mangent ensemble dix portions de glace en une heure. Combien de portions Cathy a-t-elle mangées ?

A) 3 B) 4 C) 5 D) 6 E) 7

K02E14

**4**

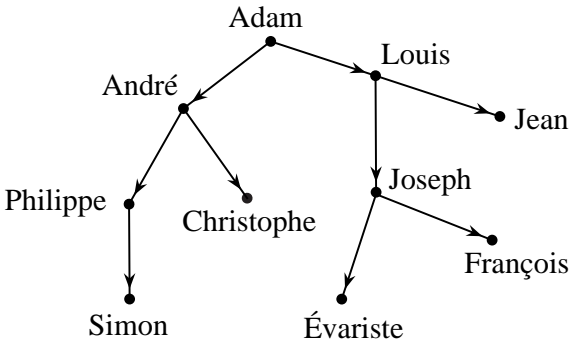

Voici un morceau de l'arbre généalogique d'une famille. Une flèche va d'un père vers son fils.
Qui est le frère du père du frère du père d'Évariste ?

A) Adam

B) André

C) Christophe

D) Philippe

E) Simon

K97E16

**5**

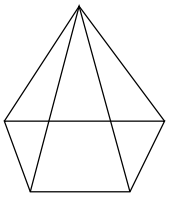

Combien peut-on voir, au maximum, de triangles tracés dans cette figure plane ?

A) 3 B) 5 C) 7

D) 9 E) 11