LAPORAN TUGAS INTEGER

KOMPUTASI NUMERIK

KELAS A

Dosen Pengampu :

Mula'ab, S.Si., M.Kom.

Disusun Oleh:

Zainur Ramadhani (170411100094)

PROGRAM STUDI TEKNIK INFORMATIKA

FAKULTAS TEKNIK

UNIVERSITAS TRUNOJOYOMADUR

INTEGRAL

1. Pengertian Integral

   Integral adalah kebalikan dari turunan (diferensial),secara matematis dapat dirumuskan :

$$f'\ x\ dx = f\ x\ + C$$

dengan : $f'(x)$ = turunan $f(x)$

C = konstanta

1.1 Integral Tak Tentu

Integral tak tentu adalah integral yang tidak ada batasnya .

- Contoh : $9x^2 dx$

→ Rumus – rumus integral tak tentu dari fungsi aljabar

1. $dx = x + C$
2. $a\,dx = ax + C$
3. $x^{\mathrm{n}}\,dx = \frac{1}{n+1}\,x^{\mathrm{n}+1} + C$
4. $ax^{\mathrm{n}}\,dx = \frac{1}{n+1}\,ax^{\mathrm{n}+1} + C$
5. $f\ x\ + g\ x\ \ dx = \ f\ x\ dx + \ g\ x\ dx$
6. $f\ x\ - g\ x\ \ dx = \ f\ x\ dx - \ g\ x\ dx$
7. $a\,f\ x\ dx = a\ \ f\ x\ dx$

→ Rumus – rumus integral tak tentu fungsi trigonometri :

1. $\cos x\,dx = \sin x + C$
2. $\sin x\,dx = -\cos x + C$
3. $\tan x\,dx = \ln[\sec x] + C$
4. $\cos\ ax + b\ \ dx = \frac{1}{a}\sin(ax + b) + C$
5. $\sin\ ax + b\ dx = -\frac{1}{a}\cos\ ax + b\ + C$
6. $\sec^2 x\,dx = \tan x + C$
7. $\mathrm{cosec}^2\,x\,dx = -\cot x + C$

8. $\tan x . secx\ dx = \sec x + C$

9. $\cot x . cosec\ x\ dx = -\operatorname{cosec} x + C$

10. $sin^{n} x . \cos x\ dx = \frac{1}{n+1} \sin^{n+1} x + C$

- Contoh Soal :

1. $6x + 6\ \ dx =$

Jawab : $6x + 6\ \ dx = \quad 6x\ dx + \quad 6\, dx$

$= \frac{6}{1+1} x^{1+1} + 6x + C$

$= 3x^2 + 6x + C$

2. $f\ \ x\ \ = \sin\ 2x - 3\ ,\ f\ \ x\ dx =..$

Jawab : $f\ x\ dx = \ \sin\ 2x - 3\ \ dx$

$= -\frac{1}{2} \cos\ 2x - 3\ \ + C$

1.2 Integral Tertentu

Integral tertentu adalah integral yang ada batasnya

- Contoh : ${}_{1}^{4} 2x^2\ dx$

Nilai 1 sebagai batas bawah

Nilai 4 sebagai batas atas

→ Rumus integral tertentu :

$${}_{a}^{b} f'\ x\ \ dx = f(x) \,|_{a}^{b} = f\ \ b\ \ - f(a)$$

→ Sifat – sifat integral tertentu

1. ${}_{a}^{b} f\ \ x\ \ dx = -\ {}_{b}^{a} f\ \ x\ \ dx$

2. ${}_{a}^{b} f\ \ x\ \ dx + \ {}_{b}^{c} f\ \ x\ \ dx = \ {}_{a}^{c} f\ \ x\ \ dx$

- Contoh Soal :

1. ${}_{-1}^{1} x^2\ \ x - 6\ \ dx = \ {}_{-1}^{1}\ x^3 - 6x^2\ \ dx$

$$= \frac{1}{4}x^4 - 2x^3]_{-1}^{1}$$

$$= \frac{1}{4}\ 1\ ^4 - \frac{1}{4}\ -1\ ^4\ -\ 2\ 1\ ^3 - 2\ -1\ ^3$$

$$= 0 - 4$$

$$= -4$$

1.3 Integral Parsial

Integral parsial adalah cara menyelesaikan integral yang memuat perkalian fungsi , tetapi tidak dapat diselesaikan secara subtitusi biasa.

→Rumus Integral Parsial :

$$u\,dv = uv - \quad v\,du$$

- Contoh Soal :

$16 \quad x+3\ \cos(2x-\pi)\ dx = \ldots\ldots.$

u = $(x+3)$

du = dx

dv = $\cos(2x-\pi)\,dx$

v = $\cos(2x-\pi)\ dx$

v = $\frac{1}{2}\sin(2x-\pi)$

$u\,dv$

$= uv - \quad v\,du$

$= 16 \quad x+3\ .\frac{1}{2}\sin\ 2x-\pi\ - \quad \frac{1}{2}\sin\ 2x-\pi\ \ dx$

$= 16\ \ \frac{1}{2}\ \ x+3\ .\sin\ 2x-\pi\ \ -\frac{1}{2}\ \ \frac{1}{2}\sin\ 2x-\pi \quad + C$

$= 8\ \ x+3\ \ \sin\ 2x-\pi\ \ + 4\cos\ 2x-\pi\ \ + C$

Sumber : Fahamsyah,Sandy.2009.*Rumus Pintar Matematika SMA*.Jakarta : Wahyumedia

2. Aplikasi Integral

2.1 Aplikasi Integral Untuk Menghitung Luas Daerah

2.1.1 Luas Daerah yang Dibatasi oleh Kurva $y = f\ \ x$ dengan Sumbu –*x*

Langkah –langkah untuk menghitung luas daerah yang dibatasi oleh kurva $y = f\ x$ dengan sumbu –x,adalah sebagai berikut :

a. Buatlah sketsa daerah yang akan dihitung luasnya

b.

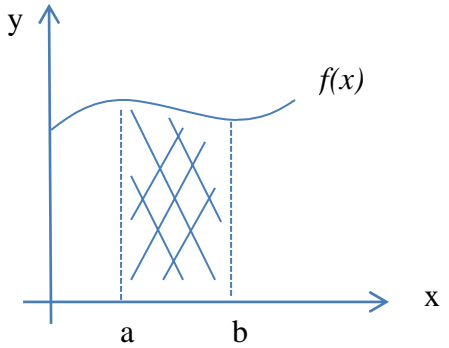

Jika $f(x) \geq 0$ untuk $x \in [a, b]$,gunakan rumus luas $L = {}_a^b f\ x\ dx$

c.

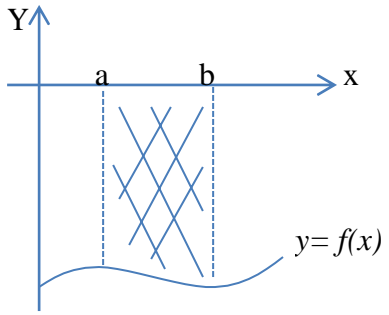

Jika $f(x) \leq 0$ untuk $x \in [a, b]$,gunakan rumus luas $L = -\ {}_a^b f\ x\ dx$

d.

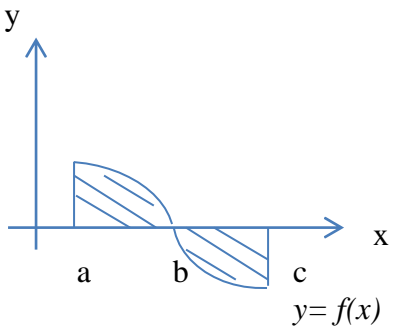

Jika $f(x) > 0$ untuk $f(x) < 0$,gunakan rumus luas

$$L = {}_a^b f\ x\ dx - {}_b^c f\ x\ dx$$

- Contoh Soal :

  Hitunglah luas daerah yang dibatasi oleh kurva $y = x^2 + 1$,garis x =-*1*,x=*2* dan sumbu x.

Jawab :

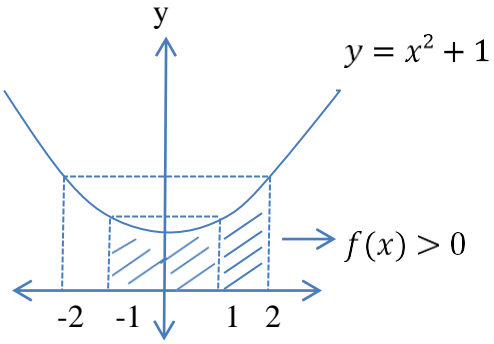

Gambar yang dibatasi oleh kurva $y = x^2 + 1$,garis x = -1,x = 2 dan sumbu x dinyatakan oleh daerah yang diarsir berikut .

$$L = \int_{-1}^{2} x^2 + 1 \; dx$$

$$= [\tfrac{1}{3}x^3 + x]_{-1}^{2}$$

$$= \tfrac{1}{3}\ 2\ ^3 + 2\ - \tfrac{1}{3}\ -1\ ^3 +\ -1$$

$$= \tfrac{8}{3} + 2\ - \tfrac{-1}{3} - 1$$

$$= \tfrac{18}{3}$$

$$= 6\ satuan\ luas$$

Jadi,luas daerah yang diarsir adalah 6 satuan luas .

2.1.2 Luas Daerah Yang Dibatasi Oleh Dua Kurva

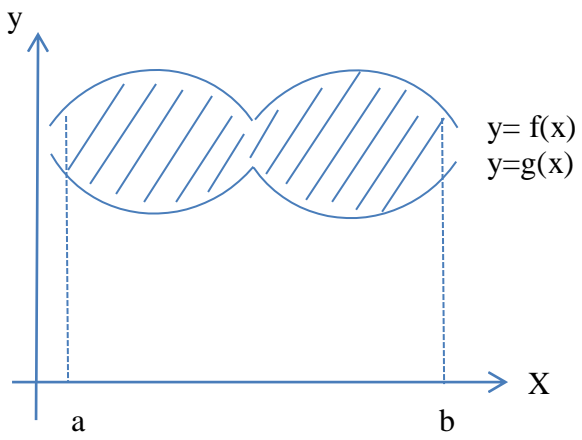

$$L\ A\ = \int^{b} [f\ x\ - g(x)]dx\,; a \leq x \leq b$$

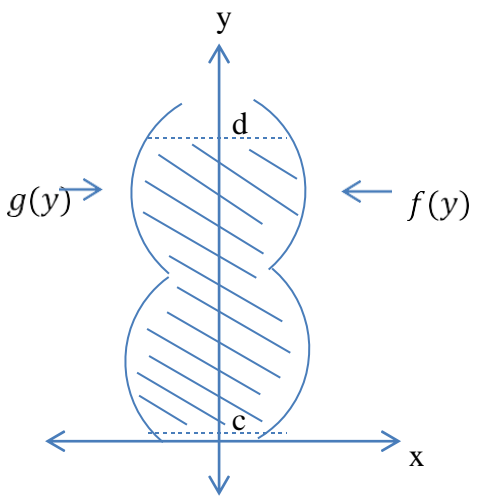

$$L = \int_c^d [f\ y\ - g(y)]dy\,; c \leq y \leq d \text{ dan } f(y) > g(y)$$

- Contoh Soal :

  Tentukan luas daerah yang dibatasi oleh $y = \frac{1}{2}x, y = 2,$ garis $x = 1,$ dan $x = 3.$

  Jawab :

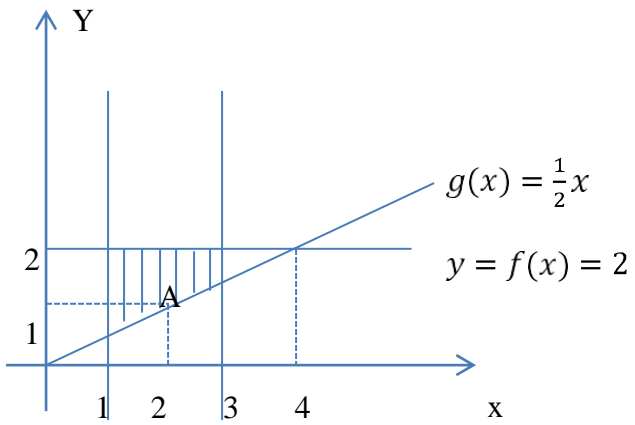

Gambar kurva $y = \frac{1}{2}x$ yang dibatasi garis $y = 2, x = 1,$ dan $x = 3$ disajikan seperti berikut .

$$L(A) = \int_1^3 [f\ x\ - g(x)]dx$$

$$= \int_1^3 2 - \frac{1}{2}x\ dx$$

$$= 2x - \frac{1}{4}x^2 \Big|_1^3$$

$$= 2(3) - \frac{1}{4}(3)^2 - 2\ 1 - \frac{1}{4}\ 1^{\ 2}$$

$$= 6 - \frac{9}{4} - 2 - \frac{1}{4}$$

$$= 6 - 2 - \frac{9}{4} + \frac{1}{4}$$

$$= 6 - 2 - 2$$

$$= 2\ satuan\ luas$$

Jadi,luas daerah yang diarsir adalah 2 satuan luas .

Sumber : Indriani,Gina.2006.*Think Smart Matematika*.Jakarta : Grafindo Media Pratama

2.2 Aplikasi Integral Untuk Menghitung Volume Benda Putar

2.2.1 Volume Benda Putar Mengelilingi Sumbu X

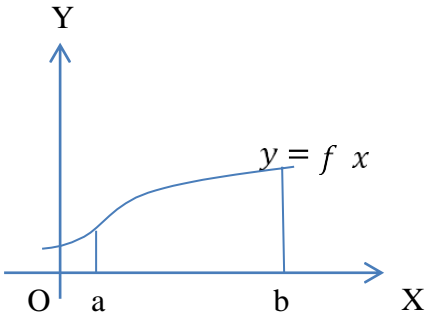

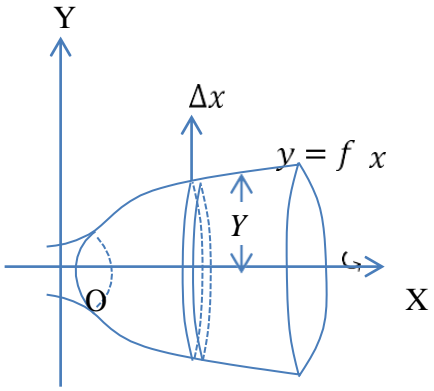

Daerah yang dibatasi oleh kurva $y = f\ \ x$, sumbu x dan garis-garis $x = a$ dan $x = b$ diputar 360° mengelilingi sumbu x adalah sebagai berikut :

$$V = \pi \int_a^b f\ \ x\ \ ^2\, dx = \pi \int_a^b y^2\, dx$$

- Contoh Soal :

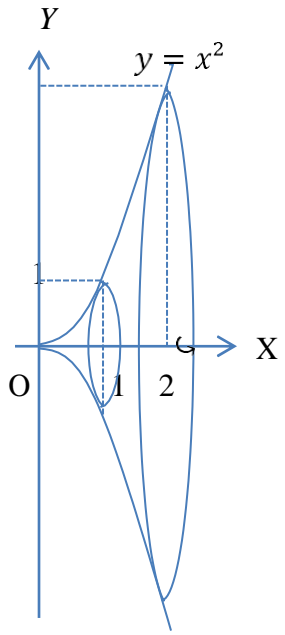

  Daerah yang dibatasi kurva $y = x^2$, sumbu X,dan garis $x = 1$ dan $x = 2$ diputar sejauh 360° terhadap sumbu X . Tentukan volume benda putar yang terbentuk .

Jawab :

$$V = \pi \int_a^b y^2\, dx$$

$$= \pi \int_1^2 (x^2)^2\, dx$$

$$= \pi \int_1^2 x^4\, dx$$

$$= \pi \int_1^2 x^4\, dx$$

$$= \pi \left[\frac{1}{5}x^5\right]_1^2$$

$$= \pi \left(\frac{32}{5} - \frac{1}{5}\right)$$

$$= \frac{31\pi}{5}\ satuan\ volume$$

Jadi,volume benda putarnya adalah $\frac{31\pi}{5}$ satuan volume.

2.2.2 Volume Benda Putar Mengelilingi Sumbu Y

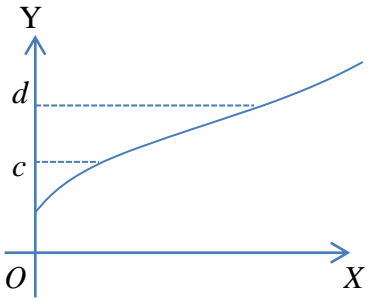

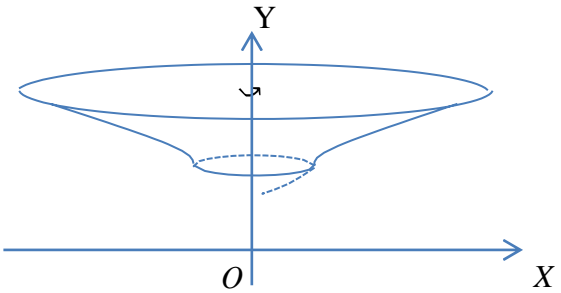

Daerah yang dibatasi oleh kurva $x = f\ y$, sumbu x dan garis-garis $y = c$ dan $y = d$ diputar 360° mengelilingi sumbu y adalah sebagai berikut :

$$V = \pi \int_c^d f\ y\ ^2\, dy = \pi \int_a^b x^2\, dy$$

- Contoh Soal :

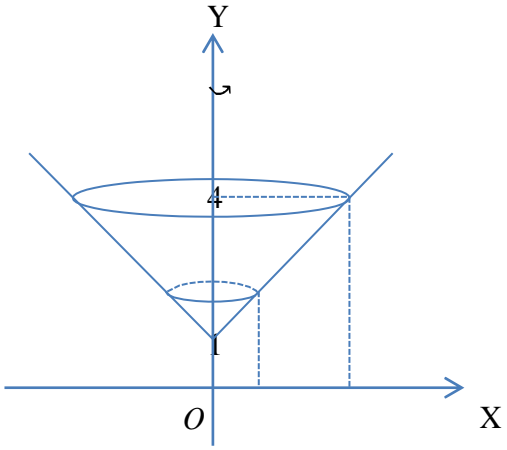

  Daerah yang dibatasi kurva $y = x + 1$, sumbu Y,dan garis y= 2 dan y= 4 diputar sejauh 360° terhadap sumbu Y . Tentukan volume benda putar yang terbentuk .

  Jawab :

$$V = \pi \int_c^d x^2\, dy$$

$$= \pi \int_2^4 y - 1\ ^2\, dy$$

$$= \pi \int_2^4 (y^2 - 2y + 1)\, dy$$

$$= \pi \left[\frac{1}{3}y^3 - y^2 + y\right]_2^4$$

$$= \pi \left(\frac{64}{3} - 16 + 4\right) - \left(\frac{8}{3} - 4 + 2\right)$$

$$= \frac{26\pi}{3}\ satuan\ volume$$

Jadi,volume benda putarnya adalah $\frac{26\pi}{3}$ satuan volume.

2.2.3 Volume Benda Putar Antara Dua Kurva Mengelilingi Sumbu X

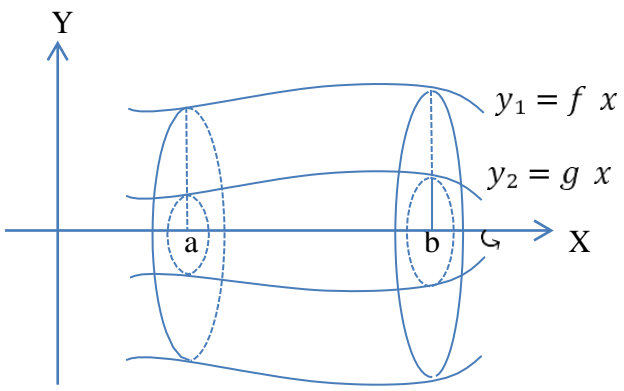

Daerah yang dibatasi oleh kurva $y_1 = f\ x$ dan $y_2 = g\ x$, garis $x = a$ dan $x = b$ diputar 360° mengelilingi sumbu x dengan $y_1 = \quad x \ \geq y_2 = g\ x$ pada interval $[a,b]$ adalah sebagai berikut :

- Jika daerah tertutup yang dibatasi oleh $x = a$, kurva $y_1 = f\ x$,dan $x = b$ diputar mengelilingi sumbu X,maka volumenya adalah

$$V_1 = \pi \int_a^b f\ x\ ^2 dx$$

- Jika daerah tertutup yang dibatasi oleh $x = a$, kurva $y = g\ x$,dan $x = b$ diputar mengelilingi sumbu X,maka volumenya adalah

$$V_2 = \pi \int_a^b g\ x\ ^2 dx$$

- Jika daerah tertutup yang dibatasi oleh $x = a$, kurva $y_1 = f\ x$,$y_2 = g\ x$,dan $x = b$ diputar mengelilingi sumbu X,maka volumenya adalah

$$V = \pi \int_a^b f\ x\ ^2 - g\ x\ ^2 dx$$

- Contoh Soal :

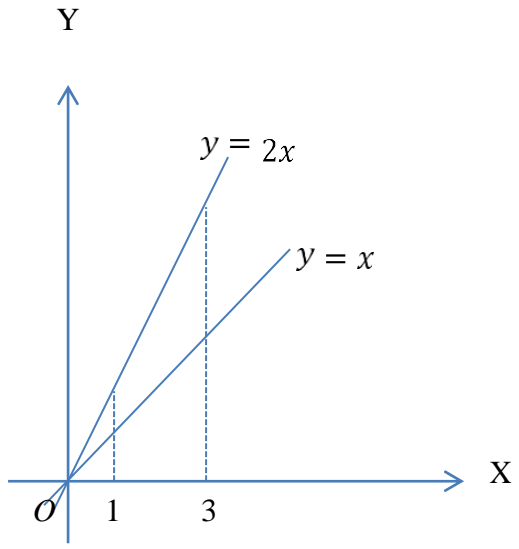

  Hitunglah volume benda putar yang terjadi,jika daerah yang dibatasi oleh garis $y = 2x$, $y = x$, $x = 1$ dan $x = 3$ diputar mengelilingi sumbu X .

Jawab :

$$V = \pi \int_a^b (f^2\ x - g^2\ x\ \ dx$$

$$= \pi \int_1^3 2x^{\ 2} - x^2\ \ dx$$

$$= \pi \int_1^3 3x^2\, dx$$

$$= \pi\ x^3\ \Big|_1^3$$

$$= 26\pi\ satuan\ volume$$

Jadi,volume benda putarnya adalah 26π satuan volume.

Sumber : Kuntarti,dkk.2006.*Matematika SMA dan MA*.Jakarta : ESIS

2.2.4 Volume Benda Putar Antara Dua Kurva Mengelilingi Sumbu Y

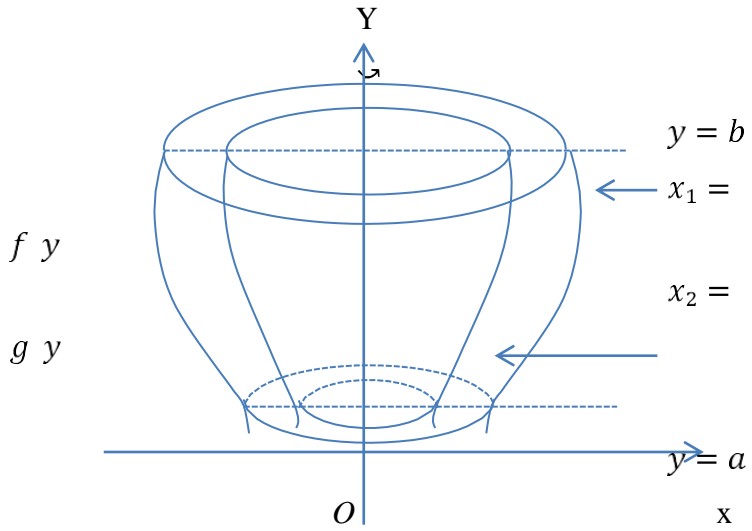

Daerah yang dibatasi oleh kurva $x_1 = f\ \ y$ dan $x_2 = g\ \ y$, garis $y = a$ dan $y = b$ diputar 360° mengelilingi sumbu y dengan $x_1 = f\ \ y \geq x_2 = g\ \ y$ pada interval $[a,b]$ adalah sebagai berikut :

$$V = \pi \int_a^b f^2\ y - g^2\ y \quad dy$$

$$= \pi \int_a^b (x_1{}^2 - x_2{}^2)\, dy$$

- Contoh Soal :

  Daerah yang dibatasi oleh kurva $y = x^2$ dan garis $y = 3x$, diputar sejauh 360° mengelilingi sumbu Y .Tentukan volume yang terbentuk .

  Jawab :

  Ordinat titik potong kurva $y = x^2$ dan $y = 3x$

  $f(y) =$ kurva $y = x^2 \rightarrow x_1 = \quad \overline{y} = y^{½}$

  $g(y) =$ garis $y = 3x \rightarrow x_2 = \frac{1}{3}y^{½}$

  Substitusi $x = \frac{1}{3}y$ ke $y = x^2$

  $$y = \frac{1}{3}y \quad ^2$$

  $$= \frac{1}{9}y^2$$

  $$y^2 - 9y = 0$$

  $$y(y - 9) = 0$$

  $y = 0$ atau $y = 9$

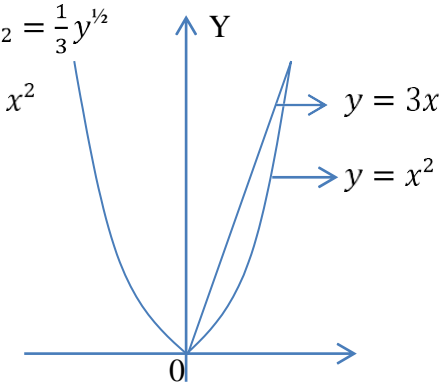

Jika daerah yang diarsir pada gambar di atas diputar sejauh 360° mengelilingi sumbu Y

$$V = \pi \int_a^b ({x_1}^2 - {x_2}^2)\, dy$$

$$= \pi \int_0^9 \{(y^{\frac{1}{2}})^2 - \left(\frac{1}{3}y\right)^2\} dy$$

$$= \pi \int_0^9 y - \frac{1}{9}y^2 \; dy$$

$$= \pi \left[\frac{1}{2}y^2 - \frac{1}{27}y^3\right]_0^9$$

$$= \pi \left[\frac{1}{2}\, 9^2 - \frac{1}{27}\, 9^3\right]$$

$$= \pi \left[\frac{81}{2} - 27\right]$$

$$= 13\frac{1}{2}\pi \; satuan\ volume$$

Jadi,volume benda putarnya adalah $13\frac{1}{2}\pi$ satuan volume.