1. 当倒车时,你应该

A 检查两边侧视镜　　B 查看所有后视镜

C 转身向后玻璃观望　　D 看后视镜

2. 在上斜坡停车于大型车辆后面要多留下空位原因是

A 你可被前面的车辆看见　　B 你不会呼吸到卡车排出的废气

C 在它起步慢的时候,你可以绕过它　　D 大型车辆在起步时会滑后撞倒你的车

3. 如果后面车辆跟你太近,保护你的最佳方法是

A 增加车前的空间　　B 增加车后的空间

C 响喇叭以及闪亮刹车灯　　D 急刹车然后尽快离去

4.

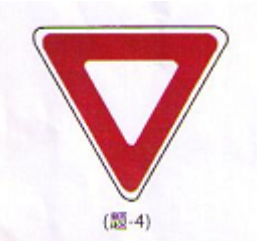

此标志意思是

A 慢行车辆

B 你有道路优先权

C 让道路优先权于其他人

D 残疾人士车辆

(题-4)

5. 驾驶员对骑自行车人响喇叭是因为

A 告诉骑自行车人他已在附近　　B 给予警告

C 告诉骑自行车人让路　　D 告诉骑自行车人附近有车辆

6.

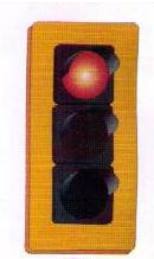

红灯持久亮着意思是

A 停车,安全时向前

B 停车,右转弯除外

C 在十字路口之前停车

D 如有车辆靠近停车

(题-6)

7.

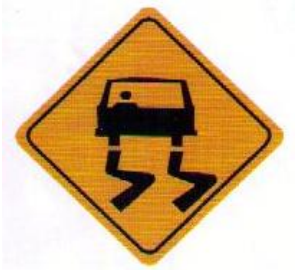

此标志意思是

A 前面是弯路

B 前面可能有滑溜的路面

C 回旋弯路

D 准备前面突然停车

(题-7)

8.

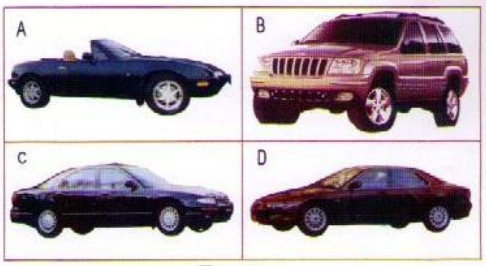

下列哪一辆车在转弯时最容易失控

A 车辆 b

B 车辆 d

C 车辆 c

D 车辆 a

(题-8)

9.　在双线路上,避免意外发生最不安全的做法是

A 把脚离开油门　　B 转到左线

C 用力刹车而不锁死刹车制　　D 闪亮车头灯和响喇叭提醒其他驾驶者

10. 附近有儿童在玩耍,你应该

A 减速并随时准备停车　　B 驶到路旁停车,直到小孩离开

C 转到左线并保持速度　　D 响喇叭和保持速度

11.

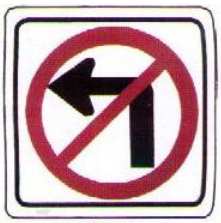

此标志意思是

A 十字路口只可以左转

B 前面路口不准左转

C 前面无路,左转

D 此行车道不准左转

(题-11)

12. 你与一位负责驾驶的朋友外出,而他不停喝酒,你最不安全的做法是

A 告诉他为什么不能开车　　B 告诉他乘计程车和公共汽车或打电话给朋友

C 拿走他的车钥匙　　D 确保他开慢车

13.

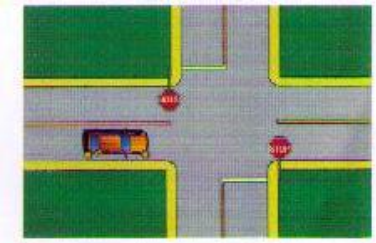

此驾驶员在转弯之前,他应该

A 慢车以及闪亮他的车头灯

B 保持速度并在路口做 180 度查看

C 回头看并在路口做 180 度查看

D 靠左及看侧视镜

14. 有一辆车在双线路上准备超越时,你应该

A 继续保持速度和行车位置　　B 加速和靠右

C 靠右并保持速度　　D 准备慢车并预留空位

15. 如何应付路霸的侵略性行为?

A 找公用电话报警　　B 直接开车回家

C 把车开到人群多的地方　　D 响喇叭和呼喝他

16. 要超越一辆自行车时,你应该

A 预留更多的空间

B 保持你的行车位置

C 与它保持一公尺的空间

D 响喇叭示意你要越过他

17.

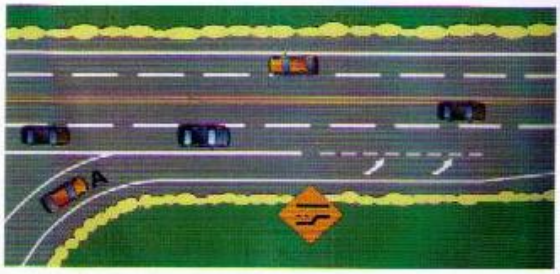

在加速线上,a 车驾驶员首先应该

A 慢车等待空间

B 停车等待空间

C 观察交通情况

D 加速并配合路上的车辆

2

(题-17)

18. 在下雪天要安全驾驶,你应该

A 每次看到危险时要刹车　　B 确保你的车辆已维修好

C 亮起远光灯　　D 预留更多的空间

19.

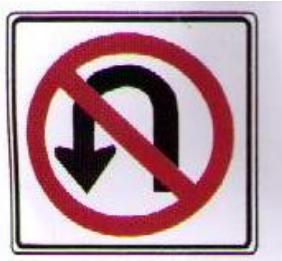

禁止 U 形掉头

(题-19)

A 在弯路或坡顶以及视线受阻的地方

B 在住宅区

C 在无交能信号的路口

D 在公众停车场内

20. 跟随消防车,你最少离它

A　50 公尺　　B　180 公尺

C　150 公尺　　D　60 公尺

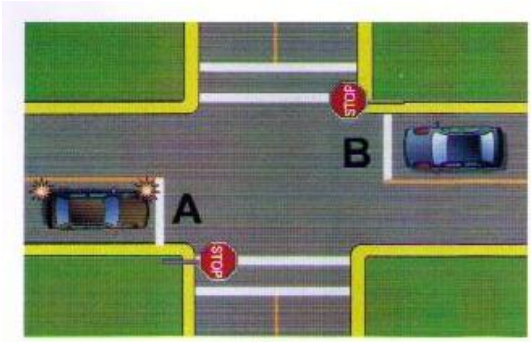

(题-21)

21. 图中的车辆同时到达停车标志,谁应该先行?

A 车辆 a

B 车辆 b

C 无论是谁先抵达路口

D 两部车可同时行驶

22. 跟随摩托车时,你应该

A 保持更远的距离　　B 亮起你的车头灯

C 把脚放在刹车上　　D 慢速行驶

23. 在红灯时,你何时可以右转?

A 当没有车辆的时候　　B 在完全停车后和没有禁止转弯标志的情况下

C 当没有标志此转弯的时候　　D 只可以在紧急情况下

24. 眼神接触是用来

A 警告他人你有道路优先权　　B 给予他人道路优先权

C 告诉他们你不满他们的做法　　D 表示你已经看见他们

25. 要鼓励你的朋友安全开车最好方法是

A 坚持他们低速行车

B 提醒他们所犯的错误

C 告诉他们你的做法

D 在他们开得好的进侯表扬一番

26.

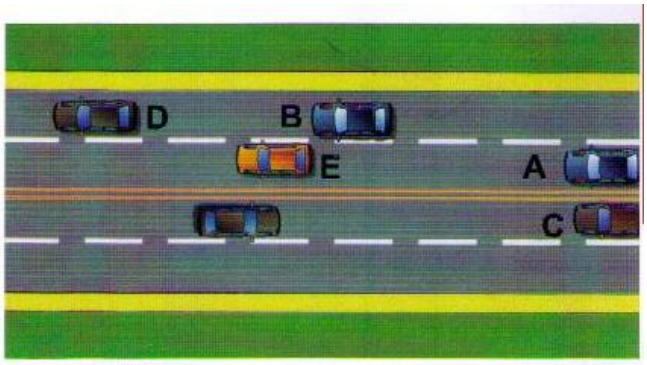

哪一辆车在 e 车的盲点内?

A 车辆 a　　B 车辆 b

C 车辆 c　　D 车辆 d

(题-26)

27. 超越摩托车要多留空间的原因是

A 他比车辆更轻　　B 骑摩托车人没有开车人的技术好

C 因为他们经常开得快　　D 汽车会把脏东西溅到摩托车司机的身上

28.

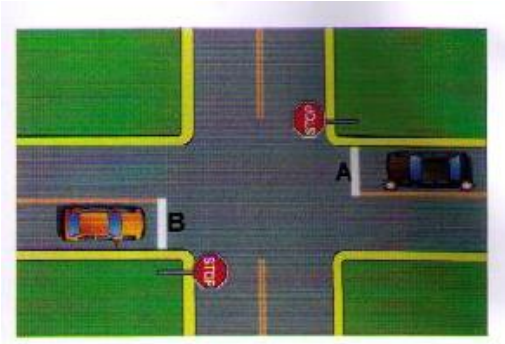

车辆 a 先到停车标志,谁应让路?

A 任何先到路口的车辆

B 车辆 b

C 两部车可以同时行驶

D 车辆 a

(題-28)

29. 在繁忙的市区驾驶者应与自行车保持更远的空间,是因为

A 很难看见他们的手势

B 骑自行车的人太慢

C 他们在转弯的时候要穿过多条车道很不容易

D 骑自行车的人在路口常在车辆间穿插

30.

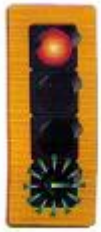

在红灯下面的绿箭头闪动时，你应该

A 随时可以左转

B 在左转之前等待红灯转为绿灯

C 任何时候不可以左转

D 左转

(題-30)

31. **恶劣天气影响视线情况下,你应该**

A 保持速度并叫你的乘客提配危险

B 亮起远光灯

C 闪动紧急灯号

D 慢车以及亮着近光灯

32.

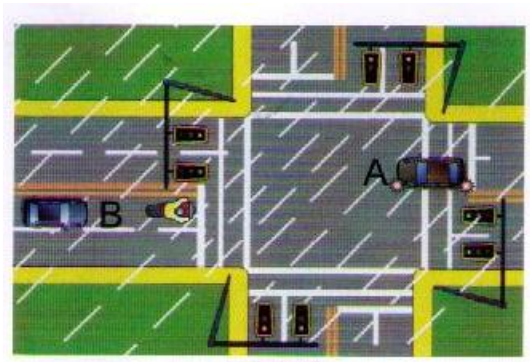

交通灯刚转为绿灯,摩托车面临的危险是什么?

A 摩托车后面的车辆 b 可能会撞到他

B 车辆 a 可能在路口打滑

C 车辆 a 驾驶员在左转时可能看不见他撞倒他

D 摩托车可能在雨中打滑

(題-32)

33.

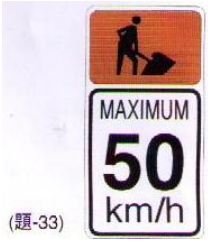

此标志意思是

A 有工人和机械在进行施工你必须遵守标志上的限速

B 有工人和机械在进行施工你必须遵守标志上的限速只限白天

C 你必须遵守标志上的限速如果看见有工人在路上

D 前面有障碍

4

(題-33)

34.

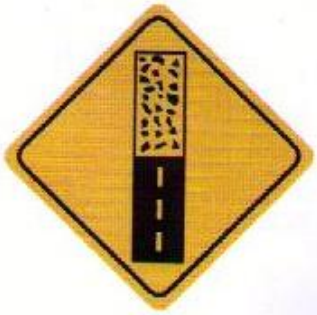

此标志意思是

A 前面是水泥路面　　B 前面路不平坦

C 前面柏油路面终止　　D 小心路上的石块

(题-34)

35. 大部分撞车尾可以避免,如果驾驶者

A 保持更远的距离　　B 加速反应

C 加快速度　　D 减慢速度

36.

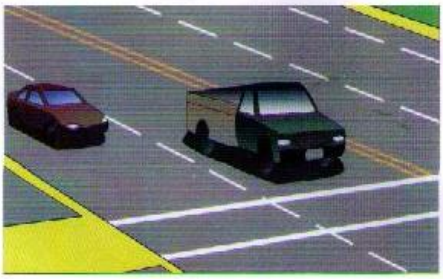

一个负责任的驾驶员

A 告诉其他驾驶者他们的错误

B 应考虑所有道路使用者的安全

C 确保你和你的乘客的安全

D 确保能够受到其他人的尊敬

(题-37)

37. 路上的卡车为何要停车?

A 因为行人道上有人

B 由于卡车要转弯

C 卡车的驾驶同迷路要看地图

D 卡车的驾驶员要停车

38. 你不应该超越车辆

A 有松土路边的警告时　　B 在弯路上

C 在他慢速的时候　　D 当你那边是虚线

39. 在没有标明情况下,最高限速是

A 市区 60 公里和郊区 80 公里　　B 市区 50 公里和郊区 80 公里

C 市区 50 公里和郊区 90 公里　　D 市区 60 公里和郊区 90 公里

40.

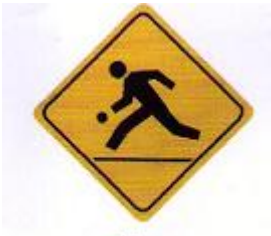

此标志意思是

A 附近有运动场,小心驾驶

B 运动场过路线停车让行人过马路

C 时速 30 公里每天黎明到黄错

D 时速 30 公里从早上 8 点到下午 5 点在上课日子里

(题-40)

41. 下列哪一项不是醉酒的迹象?

A 反应更快　　B 对周围失去感觉

C 眼睛凝视　　D 视程减低

42. 当你要驶入交通道路时,你应该

A 在来车距离低于两公尺时必须让路　　B 用手号

C 让路给已在交通的车辆　　D 有道路优先权

5

43. 当正在高速行驶时,前面突然要转弯,最好的处理方法是

A 在进弯前把脚离开油门　　B 在进弯后刹车

C 在进弯时刹车　　D 保持速度以及紧握方向盘

44. 头枕中部的高度应该在

A 你的颈部　　B 不低于你的耳尖

C 跟你的头项平行　　D 任何舒适的位置

45.

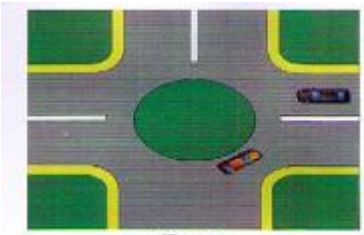

当你要进入环形交叉路口时,你必须

A 让任何已在环形交叉路口内的车辆

B 顺时针方向在环形岛路口行驶

C 在进入时保持速度

D 在进入时亮着方向灯

(题-45)

46. 要保持正确的行车位置,最佳方法是

A 看着你侧边的车辆并保持与他们的距离　　B 紧握方向盘

C 向着你去路方向的远处看　　D 直接看着你前面的车辆

47.

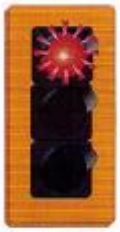

当你到达一个有闪动红灯路口时,你必须

A 像看到停车标志一样停车

B 等待红灯转为绿灯

C 慢下来让路

D 慢驶以及小心向前

(题-47)

48. 行驶所标明的最高限速应该是

A 在理想情况下　　B 在白天

C 超车除外　　D 在视野欠佳的情况下

49.

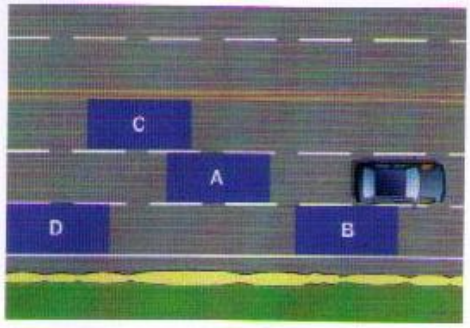

图中的哪一段路在后视镜不容易看见?

A 路段 a　　B 路段 c

C 路段 d　　D 路段 b

(题-49)

50. 两部迎面而来的车辆同时到达一个无控制的十字路口时

A 左转车辆必须让路

B 后到路口的车辆必须让路

C 直行车辆必须让路

D 右转车辆必须让路

答 案

01、C	02、D	03、A	04、C	05、B
06、C	07、B	08、A	09、B	10、A
11、B	12、D	13、C	14、D	15、C
16、A	17、D	18、D	19、A	20、C
21、B	22、A	23、B	24、D	25、D
26、B	27、D	28、D	29、C	30、D
31、D	32、C	33、A	34、C	35、A
36、B	37、A	38、B	39、B	40、A
41、A	42、C	43、A	44、B	45、A
46、C	47、A	48、A	49、D	50、A

6

51.

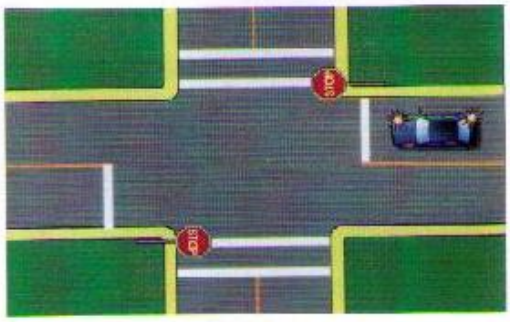

要防备他人做出意料之外的行为,最佳方法是

A 把手放在喇叭上

B 预留更大的空间停车和可能绕过车辆

C 低于限速行驶

D 坚持道路优先权

(题-52)

52.

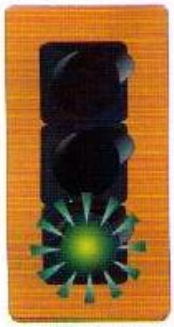

图中的车辆必须停在

A 十字路口

B 离开十字路口一公尺

C 马路上的白线之前

D 当驾驶者看到路口情况

(题-53)

53. 闪动的绿灯是

A 你可以在绿灯下继续行驶

B 迎面车辆正面对红灯

C 交通灯号由行人控制

D 此灯号将快转为红灯

54. 尾随卡车太近最大的危险是

A 卡车会阻碍你的视线看不清前面的情况　　B 其他驾驶者可能看不见你在大型车辆后面

C 气流可能会影响你控制方向盘　　D 大型车辆可能会突然转线

55. 在下斜坡时使用空档

A 是省油的好方法　　B 对经验丰富的人比较安全

C 会伤害齿轮　　D 不合法和不安全

56. 下列哪一项能帮助你酒后清醒?

A 时间　　B 新鲜空气

C 咖啡　　D 运动

57. 当绿灯时,要左转司机应该

A 尽快转离路口　　B 有道路优先权

C 必须让路于迎面车辆直到有一个安全的空隙才转弯　　D 等待所有车辆都已通过

58.

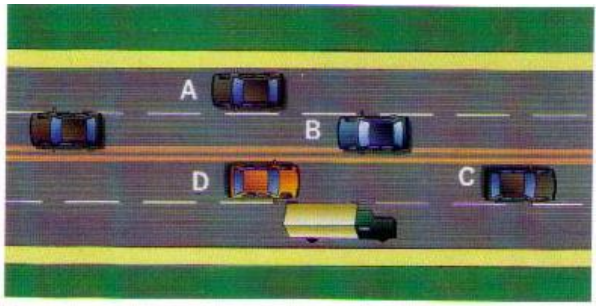

哪一辆车没有安全的空隙驶往路边?

A 车辆 a

B 车辆 b

C 车辆 d

D 车辆 c

(题-58)

59.

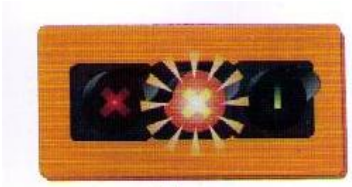

这个放在行车道上的信号灯,意思是

A 此行车道在建筑工程中

B 禁止在此车道行驶

C 此车道将要终止,尽快离开

D 此车道将快加入使用　　7

(题-59)

60.

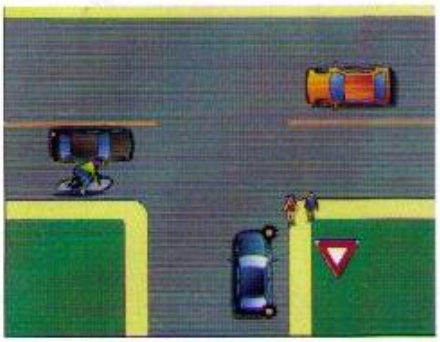

在有让路标志路口,驾驶者应该

A 将车辆完全停下来

B 让路于要横过的车辆

C 让路给所有的车辆,包括自行车和行人

D 让路于横过马路的行人

(題-60)

61.

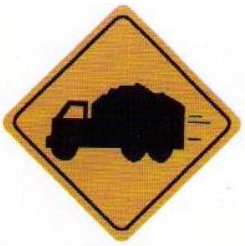

此标志意思是

A 禁止卡车通行

B 驾驶者应小心高速行驶的卡车

C 前面有卡车或工程车横过

D 卡车只能在超车道行驶

(題-61)

62.

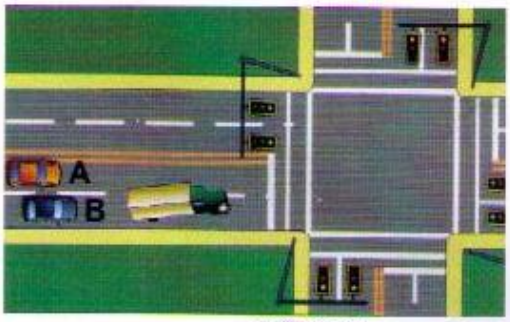

驾驶者可以使用自行车道

A 当没有自行车时

B 当超车时

C 在路边泊车时

D 在右转时

(題-63)

63. 车辆 a 驾驶员应该

A 保持速度并脚踏刹车

B 停车直到卡车完全转弯

C 响喇叭告诉卡车他在附近

D 慢车并观察卡车有可能转大弯

64.

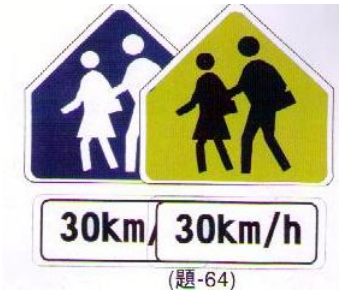

你什么时候必须遵守标志牌上的限速?

A 每天上午时至下午时

B 在上课天所有时间

C 在上课天上午 8 时至下午 5 时

D 任何时间

(題-64)

65.

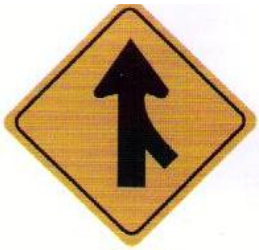

你何时可以获准超过标志牌的限速行驶?

A 在高速公路上

B 永远不可以

C 当白天和天气良好的情况下

D 当你要追上车流的时候

(題-66)

66. 此标志意思是

A 前面行车道变窄　　B 交通汇合处

C 前面有车辆汇入　　D 前面有十字路口

67.晴天在高速公路上行驶,你与前车最少要保持多少距离?

A　8 秒　　B　10 秒

C　3 秒　　D　6 秒

68.当四辆车驶近一个四道停车路口,驾驶者必须让道优先权给

A 在你右方的车辆

B 第一部到路口而停过车的车辆

C 转右的车辆

D 左方的车

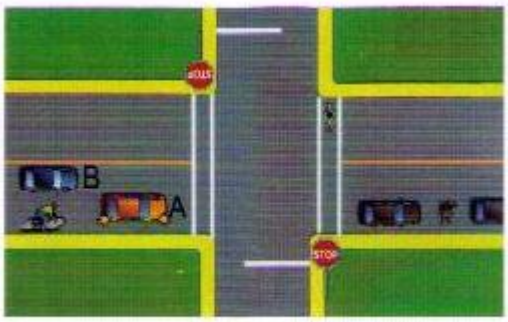

(題-69)

69. 图中车辆 a 将要右转,他应该留意的危险是什么?

A 从后面上来的自行车

B 从左边超车的 b 车

C 从停泊车辆的空隙间走出来的狗或其他动物

D 在行人道上的行人

70.

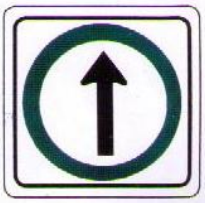

此标志的意思是

(題-70)

A 你有道路优先权

B 前面不准转道

C 前面是单程路

D 前面路口不准转弯

71. 你必须亮起车头灯,在能见度低于?

A 200 公尺　　B 250 公尺

C 150 公尺　　D 300 公尺

72.紧急灯是

A 在高速公路上容易让其他驾驶者看见　　B 在泊车时应该亮着

C 告诉其他驾驶者在接近已停下的车辆时要小心　　D 在慢速行车时必须亮起

73. HOV 车道只适用于

A 公交车和和限定人数车辆或摩托车和自行车

B 火车(卡车)

C 紧急车辆

D 繁忙时间

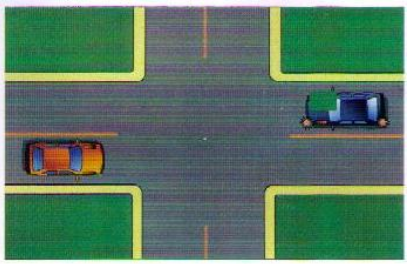

(題-74)

74. 两辆车同时抵达路口, 谁该先行?

A 无论哪辆车已停下,另一辆该先行

B 直行车辆

C 亮起左方向灯的车辆

D 已经做好准备的车辆

75. 已 60 公里时速撞向其它车辆,车内人员受伤程度如同几层楼顶掉下?

A4 层　　B1 层

C2 层　　D3 层

76. 当一辆学校巴士停在路边闪着红灯时,你必须停车

A 无论你是来自迎面或跟随后面　　B 你来自迎面以及中间有安全岛的地方

C 只是学校巴士在你前面的时候　　D 迎面来的车辆比跟随的车辆更重要

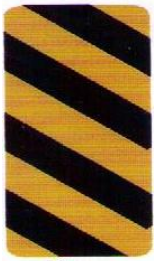

(題-77)

77. 此标志意思是

A 前面是向右弯道　　B 单程道靠右行驶

C 前面有障碍,靠左　　D 前面有障碍,靠右

78. 朋友开车太快,要让他知道你的想法最好是说:

A 你有没有看到速度标志牌　　B 你速度使我觉得很不舒服

C 你比所标明的速度太快　　D 你为什么常开快车

79.

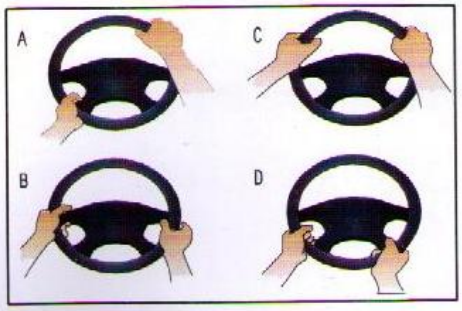

图中哪一个握方向的位置是最正确?

(題-79)

A 图 a

B 图 d

C 图 b

D 图 c

80.

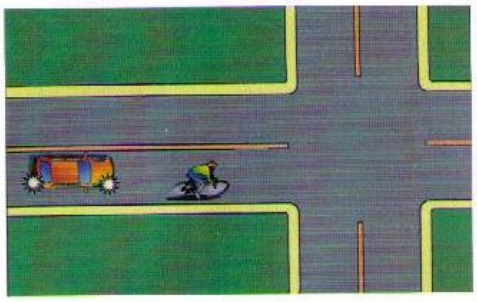

此驾驶员应该

A 移到自行车的后面

B 在自行车侧边行驶让它看见他要转弯

C 响喇叭警告骑自行车的人他要转弯

D 等待自行车已离开路口才转弯

(題-80)

81. 当铁路交叉路口的红灯闪动时,你必须

A 慢车小心穿过

B 停车,在通过前观察两边

C 停车,看到绿灯时通过

D 停车,等红灯完全熄灭以及安全情况下通过

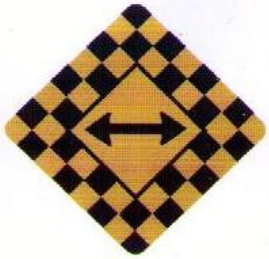

(題-82)

82. 此标志意思是

A 允许右转和左转

B 允许在左边或右边泊车

C 前面有障碍,向着箭头所指方向慢驶

D 前面修路,掉头

83. 黑冰是怎样形成?

A 路上的水冻结而成

B 因为多层积雪

C 在阴暗地方的硬雪

D 冰雪太脏不容易看见

84. 下列哪一项与喝酒无关?

A 反应比较慢　　B 难与他人配合

C 更加冲动　　D 由于放松开得更好

85. 在市区开车驾驶者应向前扫描最少

A8 秒　　B15 秒

C5 秒　　D12 秒

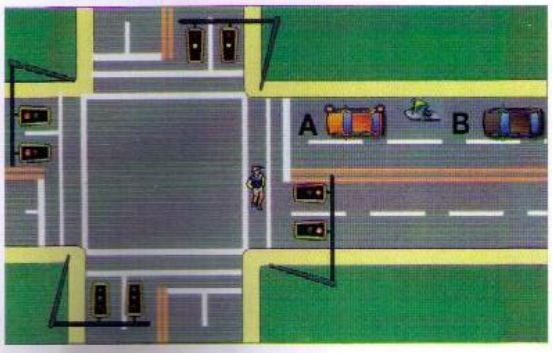

(題-86)

86.正在路边骑自行车的人所面临的危险是什么?

A 行人会突然站在骑自行车人的面前

B b 车驾驶员可能会开到骑自行车人的后面

C a 车驾驶员在慢驶和转弯时,自行车有可能骑到他后面

D a 车驾驶员在转弯时有可能看不见自行车

87. 在进入高速公路时,驾驶员应怎样查看交通情况?

A 查看后视镜　　B 查看侧视镜和后视镜以及看盲点

C 看盲点和加快速度　　D 停车,然后看盲点

88. 要确保看到盲点内的东西,最好方法是

A 在转弯或换线前回头看　　B 做 180 度检查

C 让乘客替你查看　　D 确保常看后视镜

89. 当你驶至一个交通灯失灵的十字路口,你应该

A 视同一个四道停车的路口处理　　B 如果有空间就通过

C 当另外一个驾驶员挥手时通过　　D 等待交通指挥贺来指挥

90. 骑自行车的有权

A 不在停车标志停车　　B 反方向行驶

C 在右转道遇到不安全的时候移到车道中间　　D 不服从交通指挥员的指示

91.

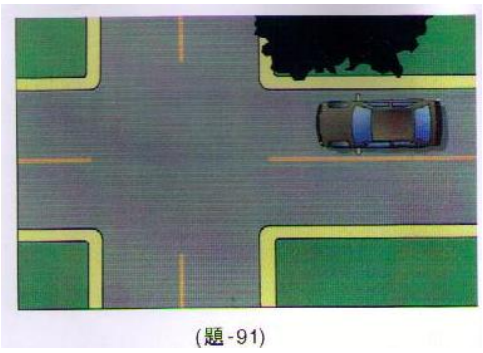

驾驶此车辆的驾驶员应该

A 慢驶,在接近路口之前脚踏刹车制

B 在接近路口之前停车和让路

C 保持速度并查看路口的其他车辆

D 在近路口之前慢下来

(題-91)

92.

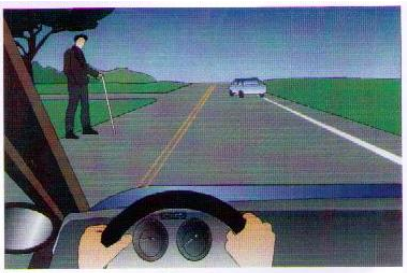

一个持着白色拐杖的人在过马路时,你应该

A 小心并让出更多的空间

B 响喇叭警告他附近有车辆

C 停车并伸出窗外喊他过马路

D 视同其他行人一样

(題-92)

11

93.

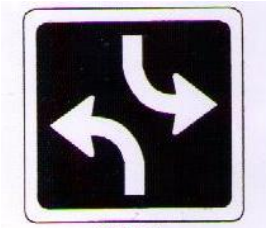

此标志意思是

A 所有车辆必须在前面左转　　B 此行车道必须左转或右转

C 双程左转车道　　D 十字路口只准左转

(題-93)

94.

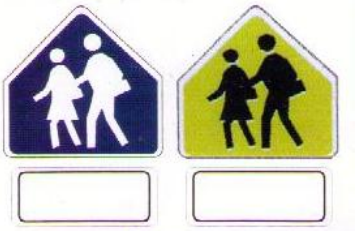

在此标志上你会看到什么速度

A 时速 20 公里　　B 时速 25 公里

C 时速 30 公里　　D 时速 35 公里

95. 你永远不应该超越一辆车

A 在接近坡顶时

B 在滂沱大雨天

C 在夜间的双线路上

D 在不熟悉的道路

(題-94)

96.

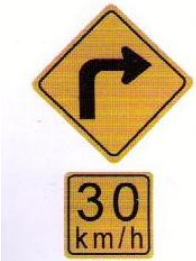

此标志意思是

A 此行车道必须在前面右转

B 慢驶,前面有向右的急转弯

C 十字路口只准右转

D 前面向右回转

(題-96)

97. 在夜间驾驶你特别要留意行人和自行车,原因是

A 他们在夜间不太遵守交通规则　　B 自行车辆更多

C 他们不容易被看见　　D 他们有可能不太小心

98. 当十字路口交通灯转为黄色时,你必须

A 停车　　B 减慢速度

C 小心向前　　D 停车,除非当时不安全

99. 车辆打滑时你的最佳反应是

A 离开油门,把方向盘扭向你要去的方向　　B 离开油门并向反方向扭方盘

C 刹车并顺着打滑的方向扭方向盘　　D 向着打滑的反方向扭方向盘

100. 饮用酒精人士,他们会错误认为

A 很容易发怒

B 他们神志反应敏捷

C 他们行动缓慢

D 他们的集中力降低

答 案

51、B	52、C	53、C	54、A	55、D
56、A	57、C	58、C	59、C	60、C
61、C	62、D	63、D	64、C	65、B
66、C	67、C	68、B	69、A	70、D
71、C	72、C	73、A	74、B	75、A
76、A	77、D	78、B	79、D	80、D
81、D	82、C	83、A	84、D	85、D
86、D	87、B	88、A	89、A	90、C
91、A	92、A	93、C	94、C	95、A
96、B	97、C	98、D	99、A	100、B

12